Dodatna naloga 4

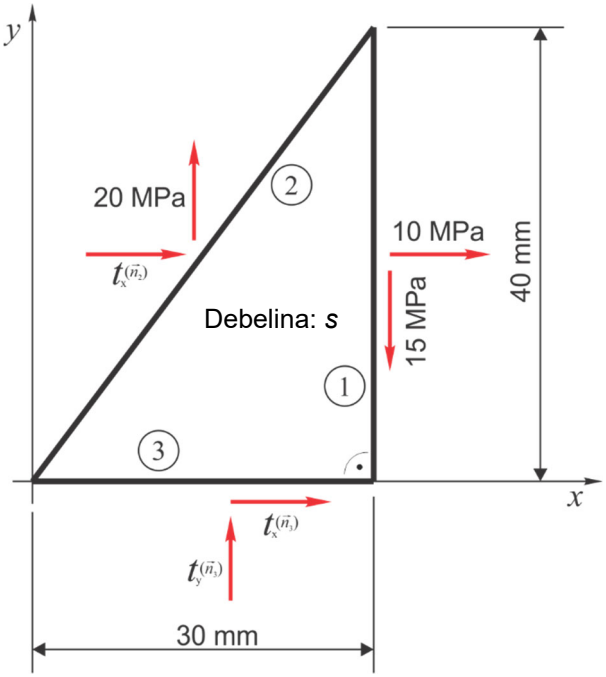

Za narisani obremenitveni primer določite manjkajoče komponente napetostnih vektorjev na ravninah ② in ③ za ravnovesje. Izračunajte tudi komponente napetostnega tenzorja, velikost glavnih normalnih in maksimalnih strižnih napetosti ter ravnine, na katerih delujejo.

a) $\vec{t}^{(\vec{n}_2)}, \vec{t}^{(\vec{n}_3)} = ?$

b) $(\sigma_{ij}) = ?$

c) $\sigma_{1,2} = ?$ $\quad \alpha_1 = ?$ $\quad \alpha_2 = ?$

d) $\sigma_{\mathrm{t,max}} = ?$

Rešitve:

a) Iz slike lahko preberemo komponente napetostnega vektorja na ravnini ① in eno komponento napetostnega vektorja na ravnini ②:

$\vec{t}^{(\vec{n}_1)} = (10{,}000;\ -15{,}000)$ MPa

$\vec{t}^{(\vec{n}_2)} = (\ ?\ \ ; 20{,}000)$ MPa

Prav tako iz slike (ali iz zapisa Cauchy-jevega stavka za ravnino ①) lahko razberemo vrednosti nekaterih komponent napetostnega tenzorja:

$$(\sigma_{ij}) = \begin{pmatrix} 10{,}000 & -15{,}000 \\ ? & ? \end{pmatrix} \text{ MPa}$$

Ker vemo, da mora za ravnovesje momentov vedno veljati $\sigma_{xy} = \sigma_{yx}$, lahko zapišemo še:

$$(\sigma_{ij}) = \begin{pmatrix} 10{,}000 & -15{,}000 \\ -15{,}000 & ? \end{pmatrix} \text{ MPa}$$

Opazimo, da je komponenta napetostnega tenzorja σ_{yx} tudi komponenta napetostnega vektorja na ravnini ③ in sicer je povezana s komponento ${t_x}^{(\vec{n}_3)}$ (pri tem moramo paziti na predznake, lahko si pomagamo s sliko):

${t_x}^{(\vec{n}_3)} = 15{,}000$ MPa

$\sigma_{xy} = \sigma_{yx} = -15{,}000$ MPa

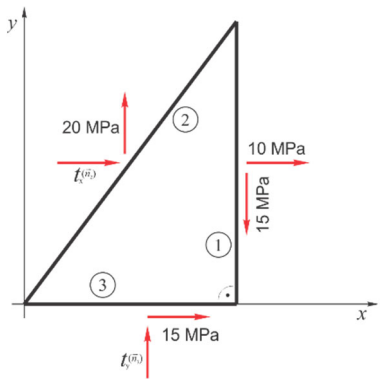

Manjkata nam še komponenti napetostnih vektorjev ${t_x}^{(\vec{n}_2)}$ in ${t_y}^{(\vec{n}_3)}$. Za statično ravnovesje morajo biti v ravnini izpolnjene 3 ravnovesne enačbe statike (momenta ravnovesna enačba je zapisana za točko v koordinatnem izhodišču):

$$\sum_i F_{ix} = 0 \quad \Rightarrow \quad 10\ \text{MPa} \cdot 40\ \text{mm} \cdot s + {t_x}^{(\vec{n}_2)} \cdot 50\ \text{mm} \cdot s + 15\ \text{MPa} \cdot 30\ \text{mm} \cdot s = 0$$

$$\sum_i F_{iy} = 0 \quad \Rightarrow \quad -15\ \text{MPa} \cdot 40\ \text{mm} \cdot s + 20\ \text{MPa} \cdot 50\ \text{mm} \cdot s + {t_y}^{(\vec{n}_3)} \cdot 30\ \text{mm} \cdot s = 0$$

$$\sum_i M_{i0} = 0 \quad \Downarrow$$

$$-10\ \text{MPa} \cdot 40\ \text{mm} \cdot s \cdot 20\ \text{mm} - 15\ \text{MPa} \cdot 40\ \text{mm} \cdot s \cdot 30\ \text{mm} - {t_x}^{(\vec{n}_2)} \cdot 50\ \text{mm} \cdot s \cdot 20\ \text{mm} + 20\ \text{MPa} \cdot 50\ \text{mm} \cdot s \cdot 15\ \text{mm} + {t_y}^{(\vec{n}_3)} \cdot 30\ \text{mm} \cdot s \cdot 15\ \text{mm} = 0$$

Iz prve ravnovesne enačbe dobimo:

$${t_x}^{(\vec{n}_2)} = \frac{-15\ \text{MPa} \cdot 30\ \text{mm} - 10\ \text{MPa} \cdot 40\ \text{mm}}{50\ \text{mm}} = -17\ \text{MPa}$$

Iz druge in tretje ravnovesne enačbe pa dobimo enak rezultat:

$${t_y}^{(\vec{n}_3)} = -13{,}333\ \text{MPa}$$

b) Iz zapisa Cauchy-jevega stavka za ravnino 3 lahko sedaj izračunamo še σ_{yy}:

$$\vec{t}^{(\vec{n}_3)} = \left({t_x}^{(\vec{n}_3)};\ {t_y}^{(\vec{n}_3)}\right) = (15{,}000;\ -13{,}333)\ \text{MPa}$$

$$\vec{n}_3 = (0;\ -1)$$

$$1)\ {t_x}^{(\vec{n}_3)} = \sigma_{xx} n_{3x} + \sigma_{xy} n_{3y}$$

$$2)\ {t_y}^{(\vec{n}_3)} = \sigma_{xy} n_{3x} + \sigma_{yy} n_{3y}$$

---

1) $15\ \text{MPa} = 10\ \text{MPa} \cdot 0 + (-15\ \text{MPa}) \cdot (-1) = 15\ \text{MPa}$ → že izpolnjena enačba

2) $-13{,}333\ \text{MPa} = (-15\ \text{MPa}) \cdot 0 + \sigma_{yy} \cdot (-1) \quad \Rightarrow \quad \sigma_{yy} = 13{,}333\ \text{MPa}$

$$(\sigma_{ij}) = \begin{pmatrix} 10{,}000 & -15{,}000 \\ -15{,}000 & 13{,}333 \end{pmatrix}\ \text{MPa}$$

c)

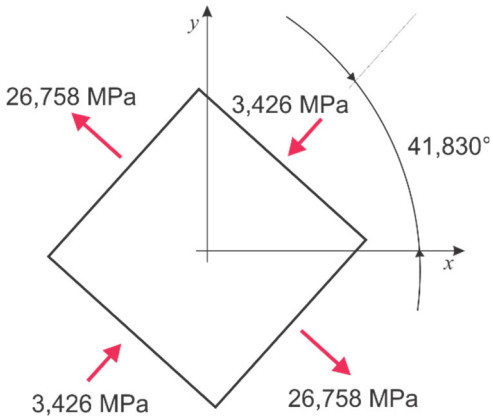

Za izračun glavnih normalnih napetosti uporabimo enačbo:

$$\sigma_{1,2} = \frac{\sigma_{xx} + \sigma_{yy}}{2} \pm \sqrt{\left(\frac{\sigma_{xx} - \sigma_{yy}}{2}\right)^2 + {\sigma_{xy}}^2}$$

$$\sigma_{1,2} = 11{,}666\ \text{MPa} \pm 15{,}092\ \text{MPa}$$

$$\sigma_1 = 26{,}758\ \text{MPa}, \quad \sigma_2 = -3{,}426\ \text{MPa}$$

Določimo še ravnine glavnih normalnih napetosti:

$$\tan 2\alpha = \frac{2\sigma_{xy}}{\sigma_{xx} - \sigma_{yy}} = 9{,}001$$

$$2\alpha = 83{,}660° + \mathrm{k} \cdot 180° \quad \Rightarrow \quad \alpha = 41{,}830° + \mathrm{k} \cdot 90°, \quad \mathrm{k} = 0, 1, 2, 3, \ldots.$$

Preverimo, kateri glavni napetosti pripada katera ravnina:

$$\sigma_n^{(\vec{n})} = \frac{\sigma_{xx} + \sigma_{yy}}{2} + \frac{\sigma_{xx} - \sigma_{yy}}{2}\cos 2\varphi + \sigma_{xy}\sin 2\varphi$$

$$\sigma_n^{(\vec{n})}(\varphi = 41{,}830°) = \frac{\sigma_{xx} + \sigma_{yy}}{2} + \frac{\sigma_{xx} - \sigma_{yy}}{2}\cos(83{,}660°) + \sigma_{xy}\sin(83{,}660°)$$

$$\sigma_n^{(\vec{n})}(\varphi = 41{,}830°) = -3{,}426\ \text{MPa} = \sigma_2 \quad \Rightarrow \quad \alpha_2 = 41{,}830°$$

$$\sigma_n^{(\vec{n})}(\varphi = 131{,}830°) = \frac{\sigma_{xx} + \sigma_{yy}}{2} + \frac{\sigma_{xx} - \sigma_{yy}}{2}\cos(263{,}660°) + \sigma_{xy}\sin(263{,}660°)$$

$$\sigma_n^{(\vec{n})}(\varphi = 131{,}830°) = 26{,}758\ \text{MPa} = \sigma_1 \quad \Rightarrow \quad \alpha_1 = 131{,}830°$$

d)

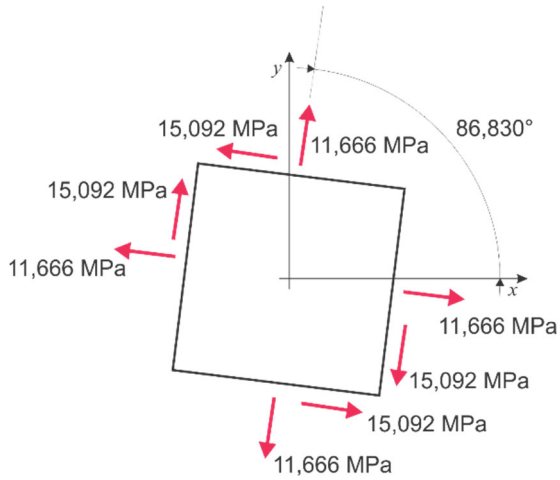

Izračunamo še vrednost maksimalnih strižnih napetosti:

$$\sigma_{\text{t,max}} = \pm\frac{\sigma_1 - \sigma_2}{2} = \pm 15{,}092\ \text{MPa}$$

Maksimalne strižne napetosti se pojavijo na ravninah, ki so pod kotom 45° glede na ravnine glavnih normalnih napetosti. Ena od teh ravnin bo torej pri kotu:

$$\varphi = \alpha_2 + 45° = 86{,}830°$$

Določimo usmerjenost strižne napetosti na tej ravnini:

$$\sigma_t^{(\vec{n})}(\varphi = 86{,}830°) = \frac{\sigma_{yy} - \sigma_{xx}}{2}\sin 2\varphi + \sigma_{xy}\cos 2\varphi = +15{,}092\ \text{MPa}$$

Normalne napetosti na ravninah maksimalnih strižnih napetosti znašajo:

$$\sigma_n = \frac{\sigma_1 + \sigma_2}{2} = 11{,}666\ \text{MPa}$$